Liceul Tehnologic „Decebal” Drobeta Tr. Severin
M II-Reprezentarea în desen a produselor simple din lemn
Prof. Mitucă Paul

Numele elevului.....
Clasa a IX-a

Fişă de lucru 1

Recunoaşterea îmbinărilor de colţ la 90° în cep și scobitură.
Acest exerciţiu vă va ajuta să recunoaşteţi diferite tipuri de îmbinări folosite la asamblarea reperelor din lemn masiv .
Completaţi tabelul de mai jos, înscriind denumirea îmbinărilor.

Nr. crt	Schiţa încheieturii	Denumirea îmbinărilor	Evaluator
1.	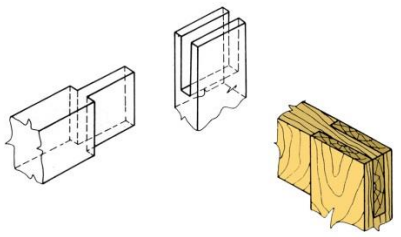		
2.	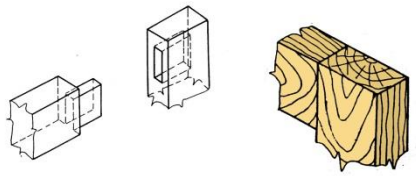		
3.	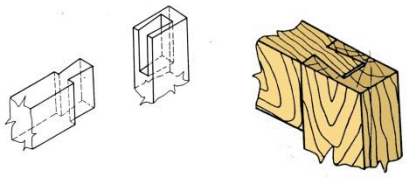		
4.	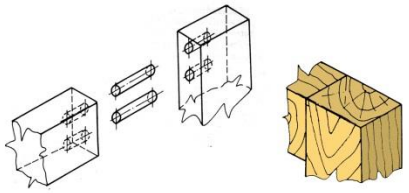		

Bibliografie: Auxiliar Proiectul Phare TVET RO 2005/017-553.04.01.02.04.01.03